Die zentrische Streckung

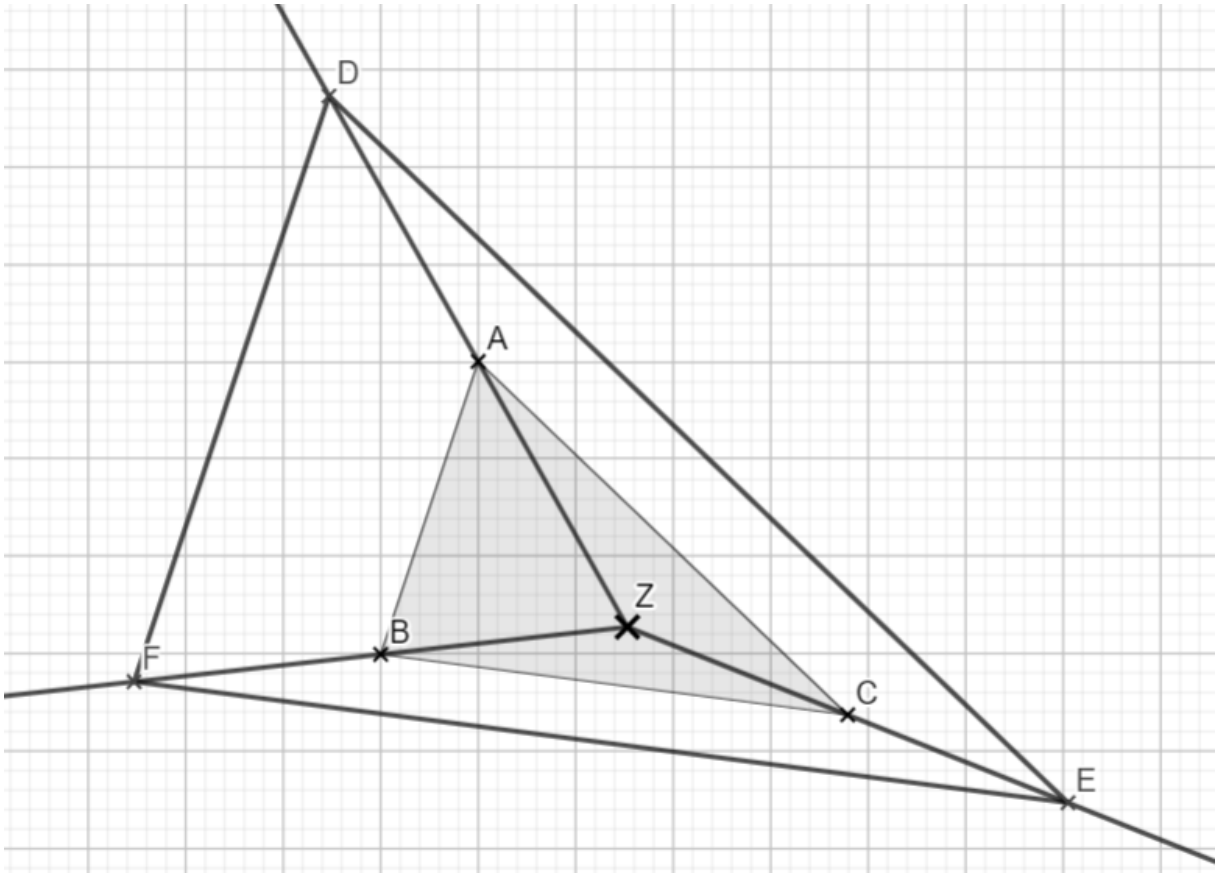

Die zentrische Streckung

1 Setze dich **allein** intensiv mit der Zeichnung oben auseinander.
Die Zahl 2 spielt hier eine große Rolle. Versuche möglichst viele Beziehungen zu finden, in denen die 2 auftaucht. Notiere alles, was dir auffällt. Wie bei Mathematikerinnen und Mathematikern üblich, versuche, das was du entdeckst, als Formel/Gleichung zu formulieren.

Angaben zu den Urhebern und Lizenzbedingungen der einzelnen Bestandteile dieses Dokuments finden Sie unter
https://www.tutory.de/entdecken/dokument/von-der-abbildung-zum-strahlensatz-die-streckung

2 Tausche dich jetzt mit deinem Sitznachbarn/deiner Sitznachbarin aus und ergänze eventuell deine Aufzeichnungen.

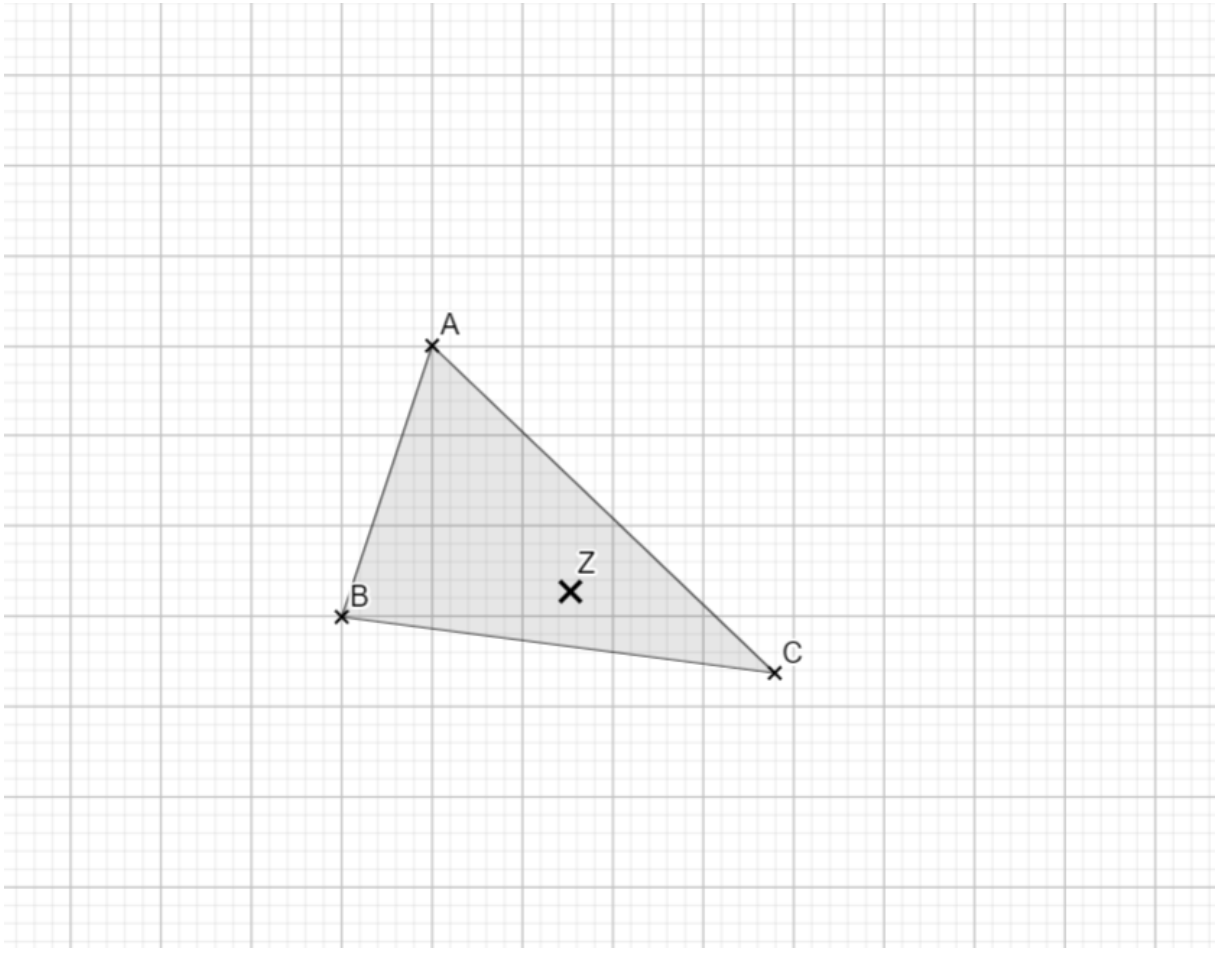

Abbildung 2

3 Wie muss man konstruieren, um wie in der Abb. 1 aus dem Dreieck ABC das Dreieck DEF zu erhalten. Zeichne und beschreibe unten, wie du vorgegangen bist.

Angaben zu den Urhebern und Lizenzbedingungen der einzelnen Bestandteile dieses Dokuments finden Sie unter
https://www.tutory.de/entdecken/dokument/von-der-abbildung-zum-strahlensatz-die-streckung