Name: Übung 05.03.2021

① Zeichne die Atommodelle der folgenden Elemente:

a) Lithium
b) Natrium
c) Aluminium
d) Kalium

② Benenne die abgebildeten Elemente. Handelt es sich dabei um ein Metall oder Nichtmetall?

a)

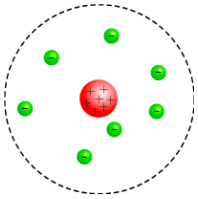

b)

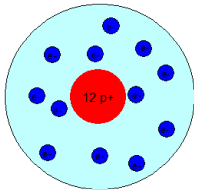

c)

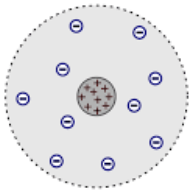

③

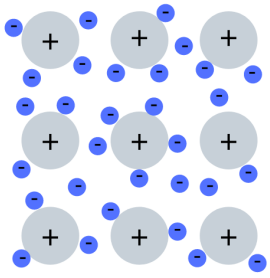

Erkläre mithilfe der Abbildung und dem Atommodell die elektrische Leitfähigkeit von Metallen.

Angaben zu den Urhebern und Lizenzbedingungen der einzelnen Bestandteile dieses Dokuments finden Sie unter
https://www.tutory.de/entdecken/dokument/ubung-1