Station

Vergrößern und Verkleinern

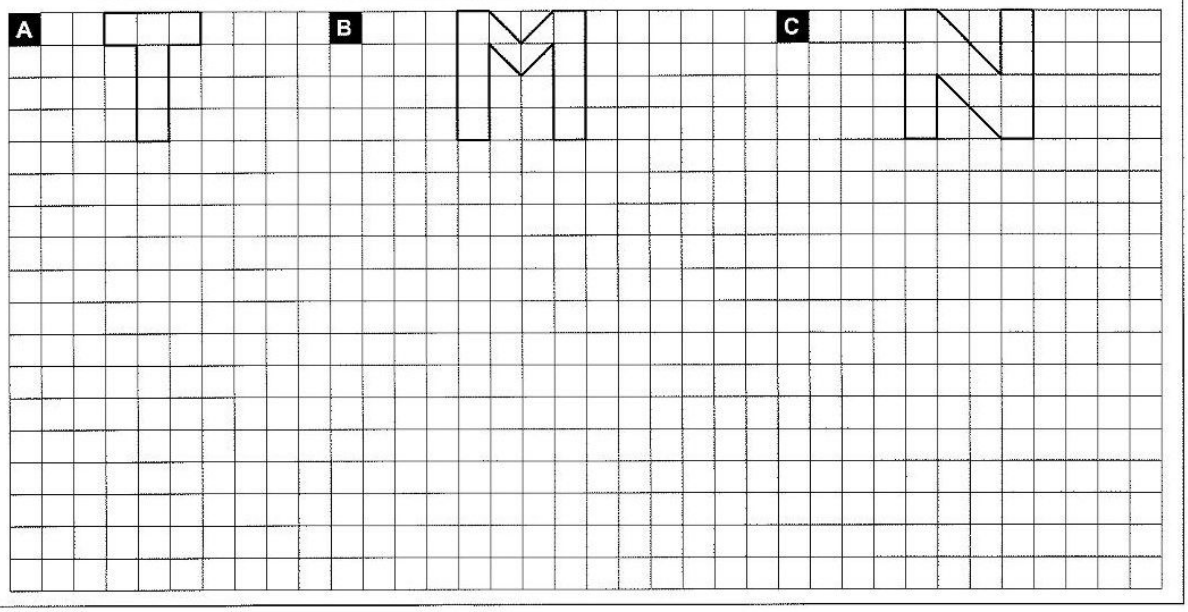

Vergrößere die vorgegebenen Buchstaben im Maßstab 3 : 1.

Station

Vergrößern und Verkleinern

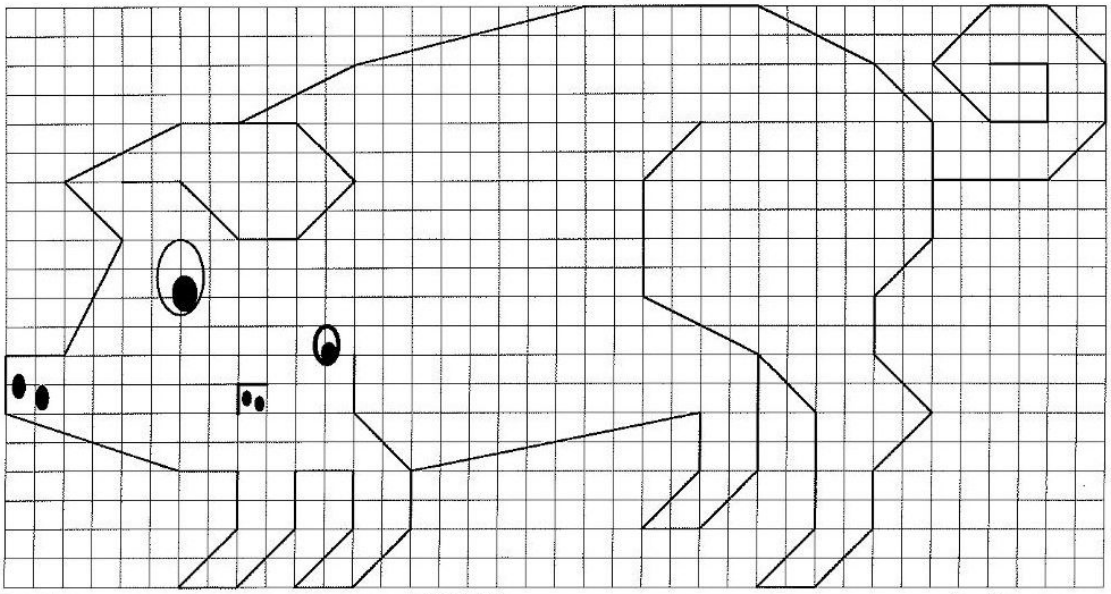

Verkleinere das Schweinchen im Maßstab 1 : 2. Wo du anfangen musst, habe ich dir vorgegeben.

Angaben zu den Urhebern und Lizenzbedingungen der einzelnen Bestandteile dieses Dokuments finden Sie unter
https://www.tutory.de/entdecken/dokument/stationenlernen-geometrie-3-4-vii

Station

P

Spiegeln im Gitternetz

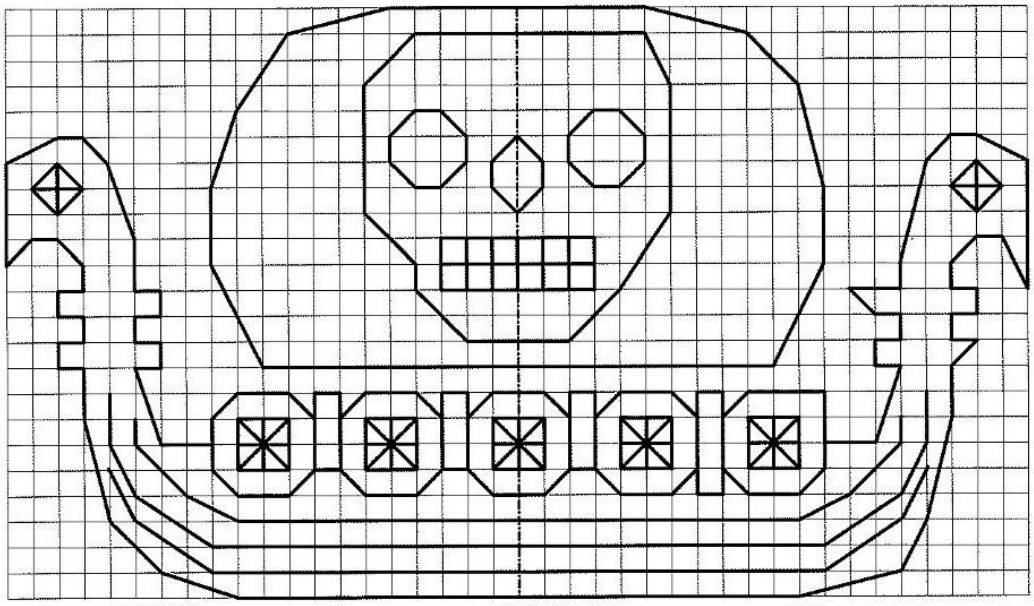

Im rechten Spiegelbild haben sich 10 Fehler eingeschlichen. Findet ihr sie alle?

Station

E

Regelmäßige Vielecke

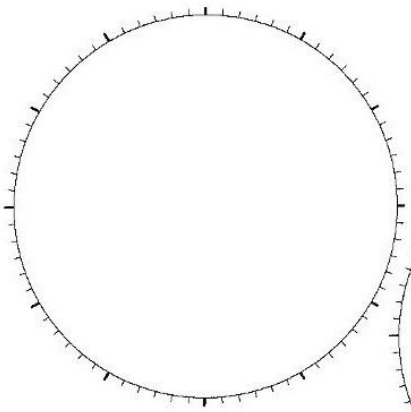

Der Umfang des Kreises ist in 72 gleiche Abschnitte geteilt. Jeder sechste Teilstrich ist etwas dicker gezeichnet. Durch Abzählen von Teilstrichen schaffst du es sicherlich, regelmäßige Vielecke zu zeichnen. Bei regelmäßigen Vielecken sind alle Seiten gleich lang.

regelmäßiges Sechseck

regelmäßiges Achteck

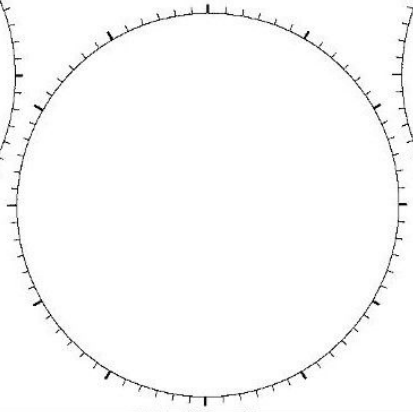

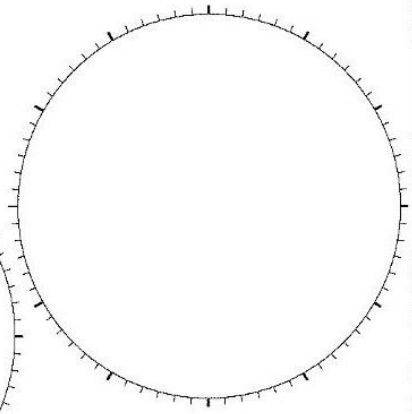

regelmäßiges Neuneck

Angaben zu den Urhebern und Lizenzbedingungen der einzelnen Bestandteile dieses Dokuments finden Sie unter
https://www.tutory.de/entdecken/dokument/stationenlernen-geometrie-3-4-vii