Station

E

Körpernetze

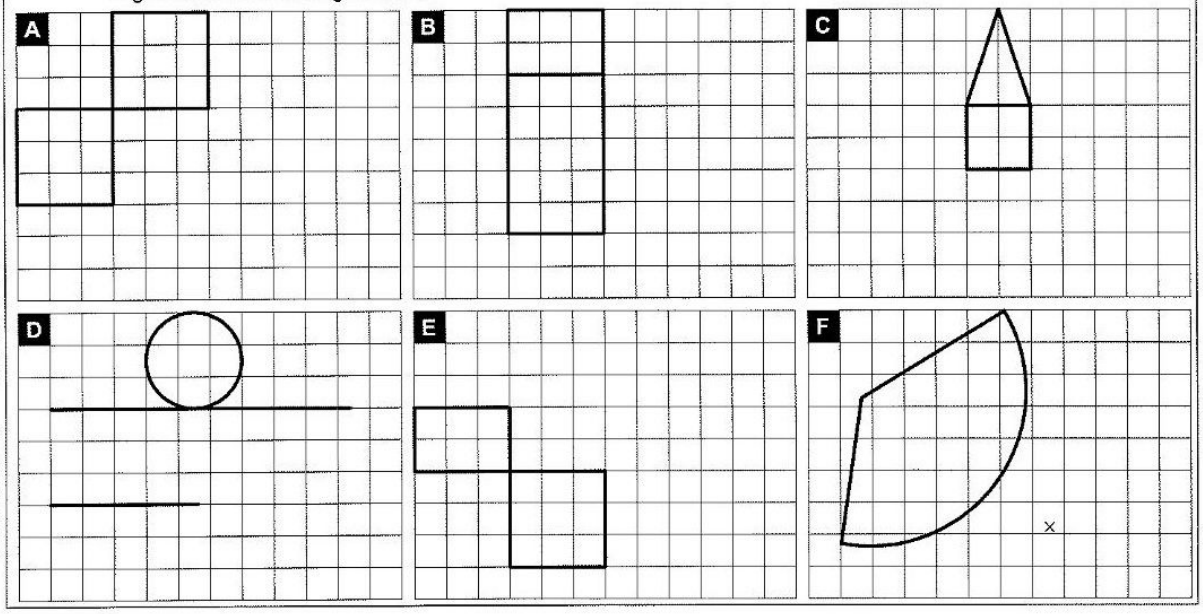

Ergänze die unvollständigen Netze.

Station

E

Quadrate und Rechtecke

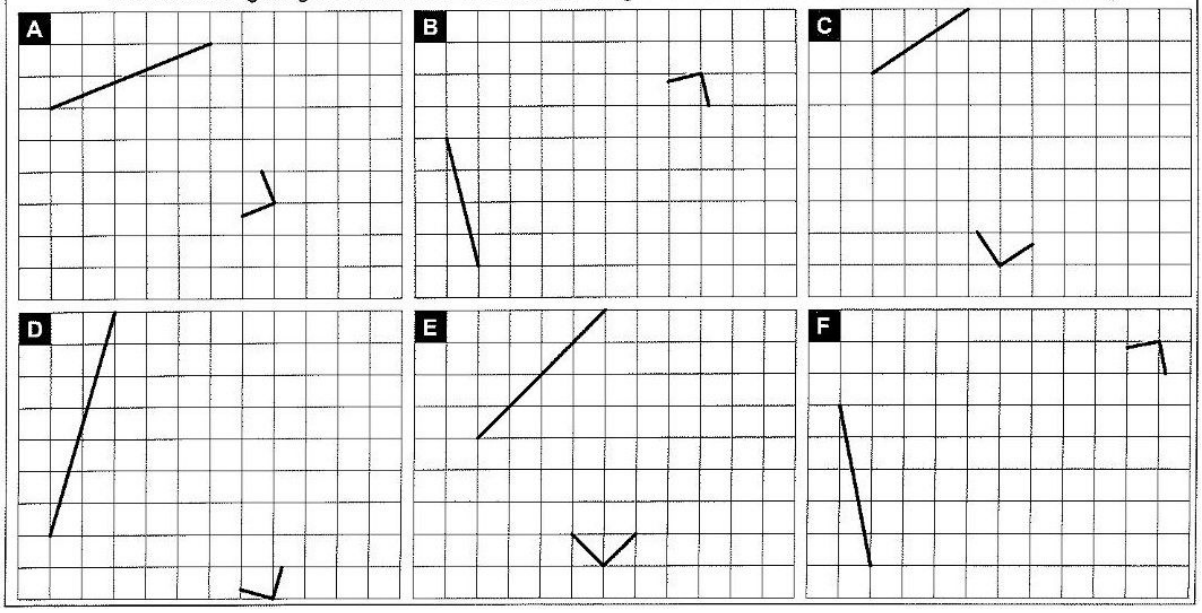

Zeichne die angefangenen Rechtecke und Quadrate fertig. Markiere alle rechten Winkel und ermittle die Umfänge.

Angaben zu den Urhebern und Lizenzbedingungen der einzelnen Bestandteile dieses Dokuments finden Sie unter
https://www.tutory.de/entdecken/dokument/stationenlernen-geometrie-3-4-iv

Station

Ergänzen von Würfelaugen

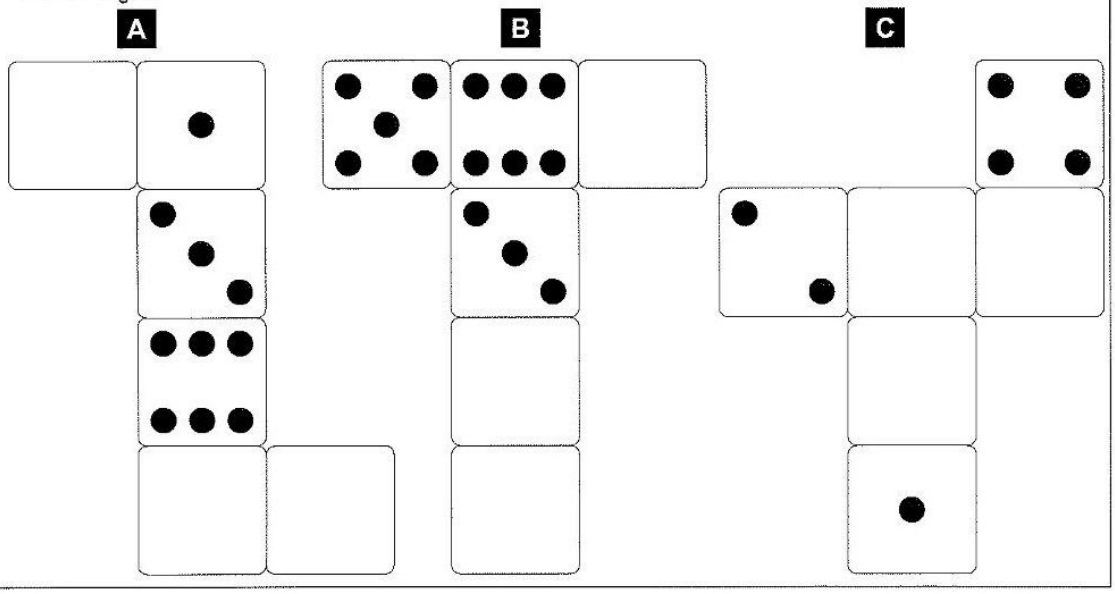

Ergänze die fehlenden Würfelaugen. Du weißt ja, dass die Augensumme gegenüberliegender Flächen immer 7 ergibt.

Station

Punkte verbinden

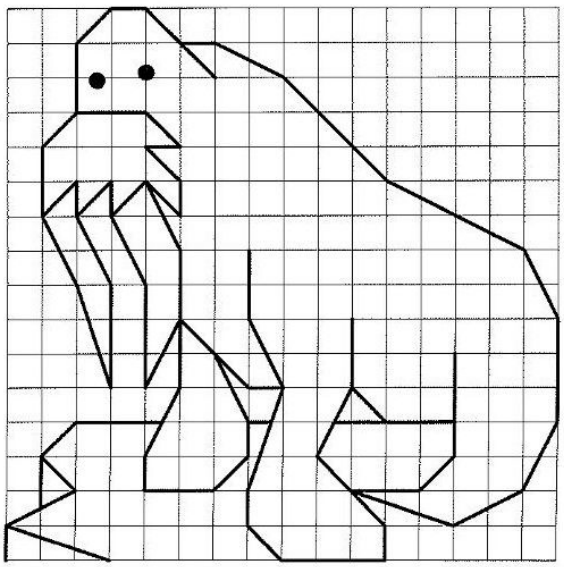

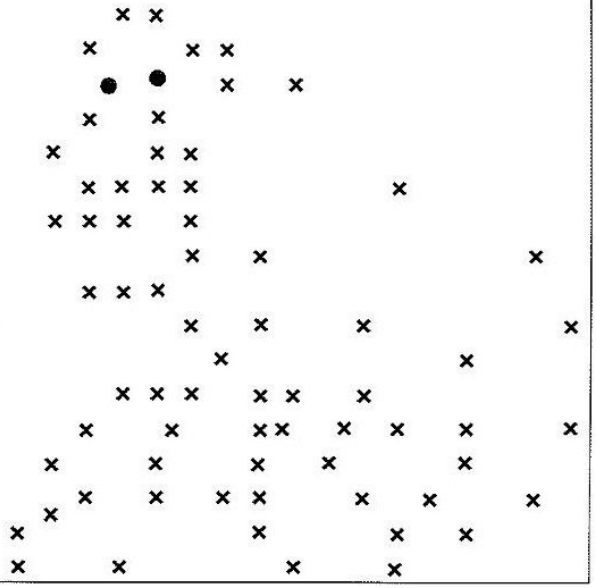

Du schaffst es sicherlich, die linke Abbildung rechts nachzuzeichnen. Die entsprechenden Punkte habe ich dir vorgegeben.

Angaben zu den Urhebern und Lizenzbedingungen der einzelnen Bestandteile dieses Dokuments finden Sie unter
https://www.tutory.de/entdecken/dokument/stationenlernen-geometrie-3-4-iv