Station

Punkte verbinden

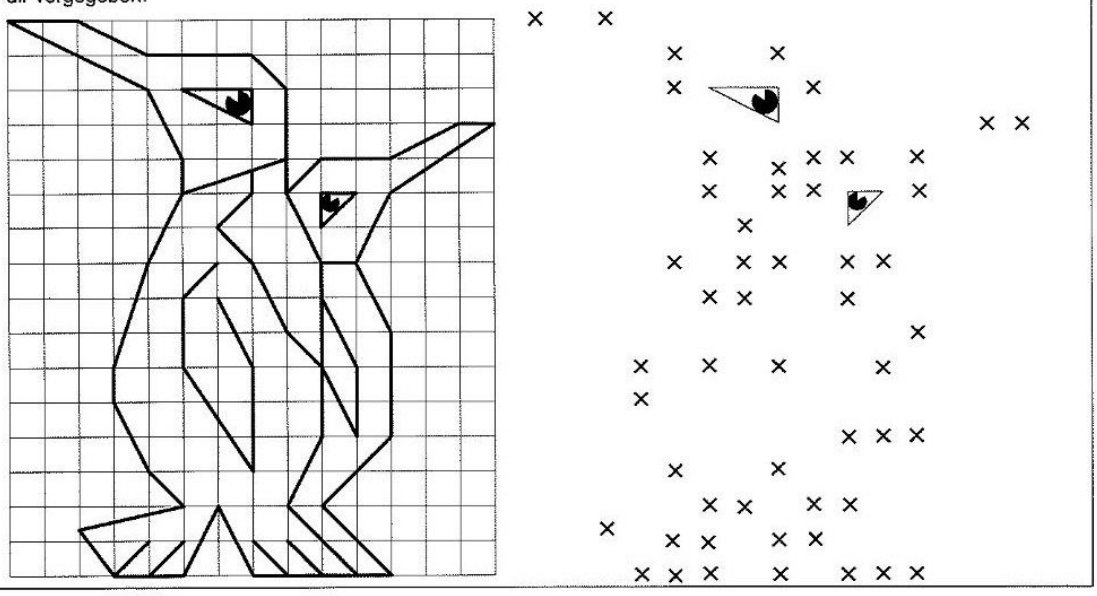

Du schaffst es sicherlich, die linke Abbildung rechts nachzuzeichnen. Die entsprechenden Punkte habe ich dir vorgegeben.

Station

Regelmäßige Vielecke

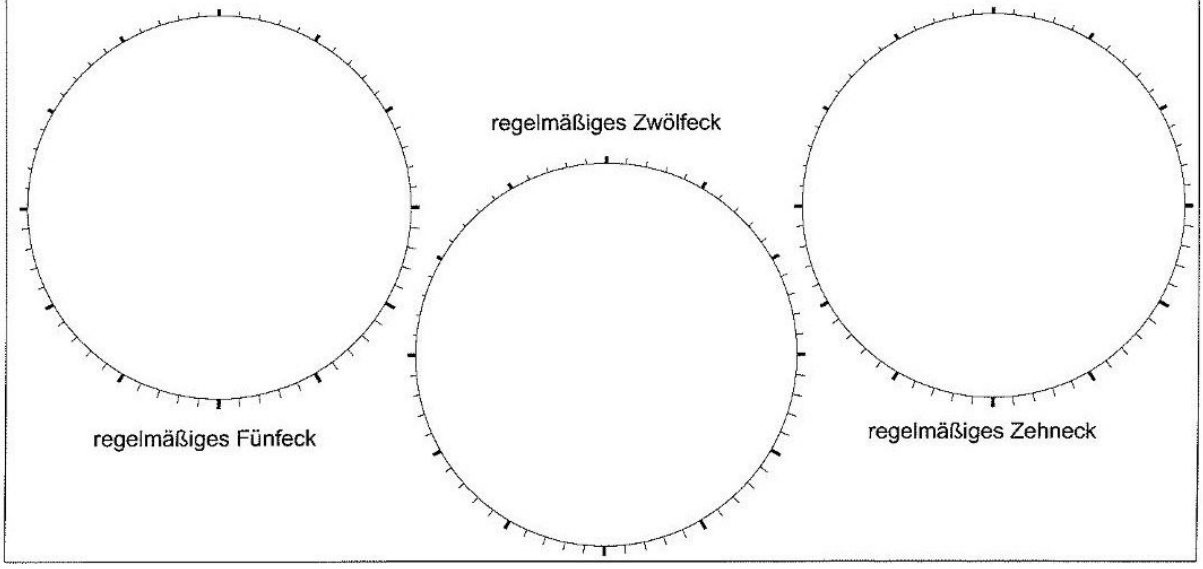

Der Umfang des Kreises ist in 60 gleiche Abschnitte geteilt. Durch Abzählen von Teilstrichen schaffst du es sicherlich, regelmäßige Vielecke zu zeichnen. Bei regelmäßigen Vielecken sind alle Seiten gleich lang.

Angaben zu den Urhebern und Lizenzbedingungen der einzelnen Bestandteile dieses Dokuments finden Sie unter
https://www.tutory.de/entdecken/dokument/stationenlernen-geometrie-3-4-ii

Station P

Messen von Strecken

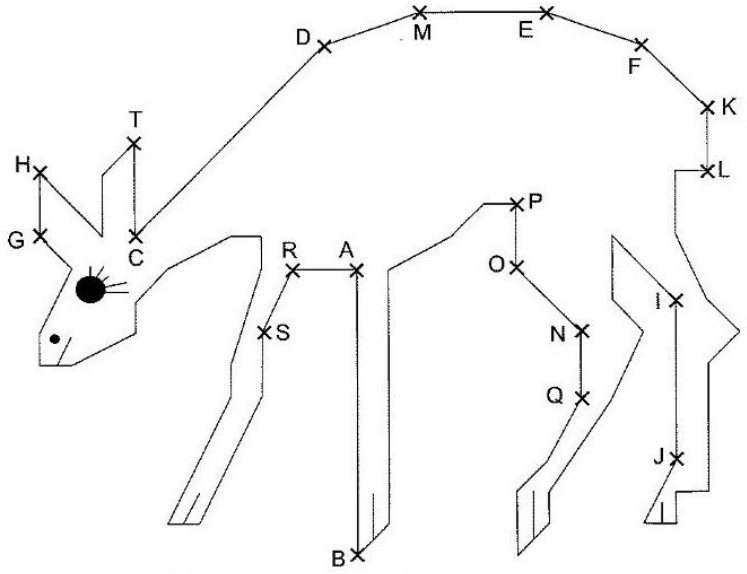

Miss einmal die angegebenen Strecken auf den Millimeter genau aus. Dein Partner trägt deine Maße in die Tabelle ein.

Strecke	Länge in mm
$\overline{AB}$	
$\overline{AR}$	
$\overline{RS}$	
$\overline{OP}$	
$\overline{ON}$	
$\overline{NQ}$	
$\overline{IJ}$	
$\overline{DM}$	
$\overline{EM}$	
$\overline{EF}$	
$\overline{FK}$	
$\overline{KL}$	
$\overline{TC}$	
$\overline{CD}$	
$\overline{GH}$	

Station E

Schrägbilder zeichnen

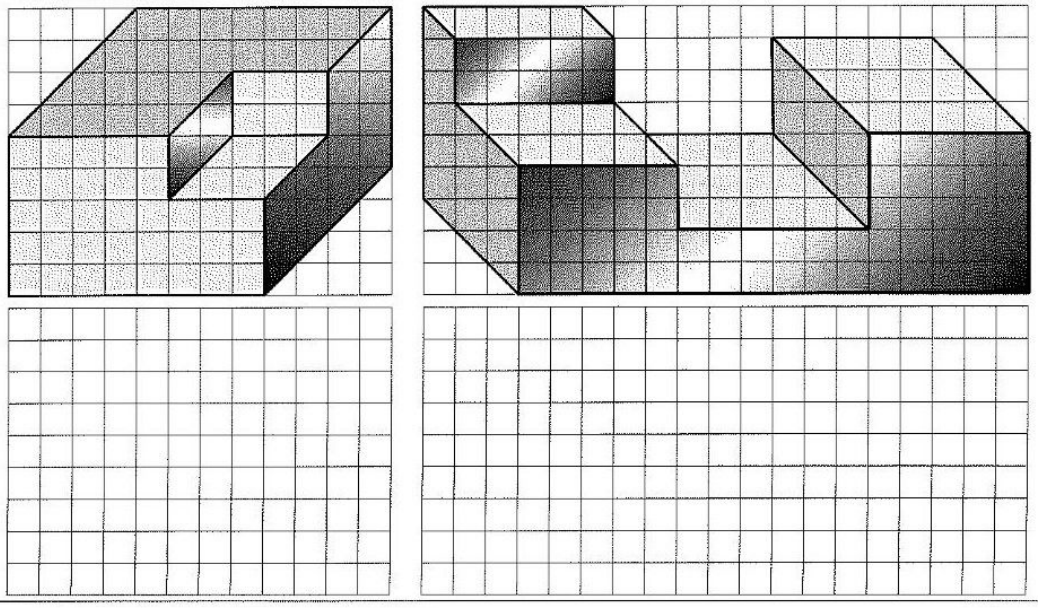

Du schaffst es ganz bestimmt, die vorgegebenen Schrägbilder in die freien Felder zu übertragen.

Angaben zu den Urhebern und Lizenzbedingungen der einzelnen Bestandteile dieses Dokuments finden Sie unter
https://www.tutory.de/entdecken/dokument/stationenlernen-geometrie-3-4-ii