①

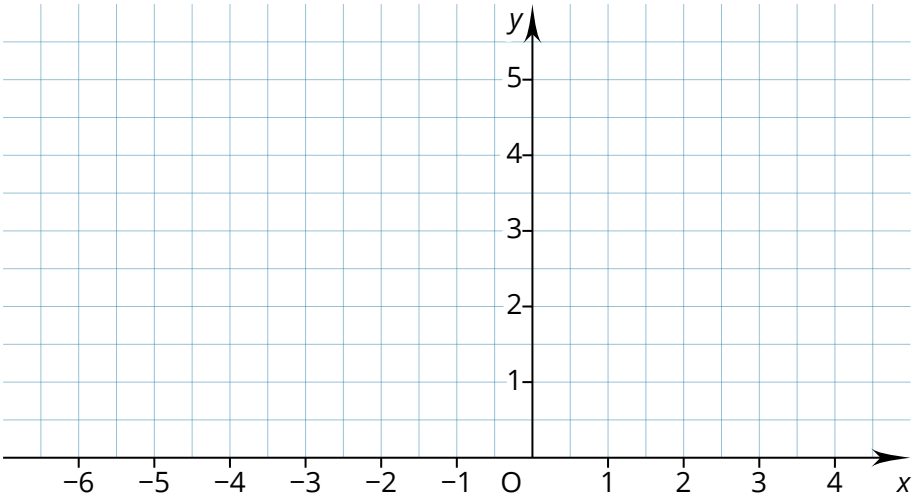

Zeichne die Punkte A (-6I2), B (3I1), C (0I4) in das untenstehende Koordinatensystem ein und zeichne das Dreieck ABC ein.

a) Berechne den Flächeninhalt des Dreiecks ABC.
b) Berechne den Mittelpunkt der Strecke AB und zeichne ihn im Koordinatensystem ein.

Angaben zu den Urhebern und Lizenzbedingungen der einzelnen Bestandteile dieses Dokuments finden Sie unter
https://www.tutory.de/entdecken/dokument/probeklausur-2

②

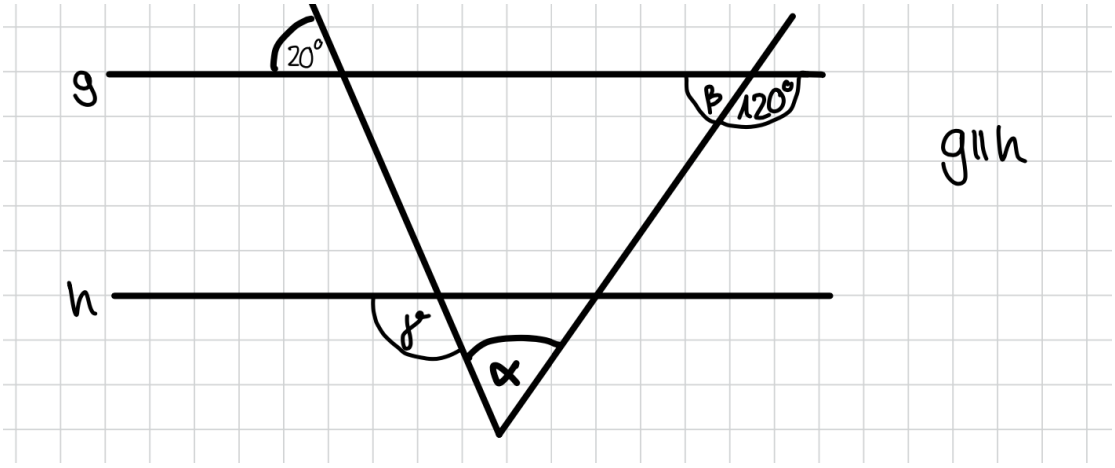

Berechne die fehlenden Winkel!

③

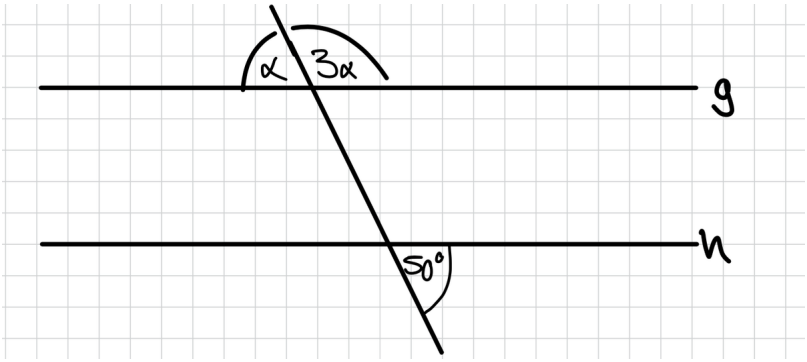

Prüfe, ob die beiden Geraden g und h parallel zueinander sind!

Angaben zu den Urhebern und Lizenzbedingungen der einzelnen Bestandteile dieses Dokuments finden Sie unter
https://www.tutory.de/entdecken/dokument/probeklausur-2

④ Erstelle zu den folgenden Zahlenrätseln den passenden Term.

a) Eine beliebige Zahl wird verdoppelt
b) Das dreifache einer beliebigen Zahl wird mit 5 addiert
c) Eine beliebige Zahl wird mit 3 addiert. Die Summe der beiden Zahlen wird durch 5 geteilt.

Angaben zu den Urhebern und Lizenzbedingungen der einzelnen Bestandteile dieses Dokuments finden Sie unter
https://www.tutory.de/entdecken/dokument/probeklausur-2