Name: _____ Klasse: _____ Datum: _____

① / 4

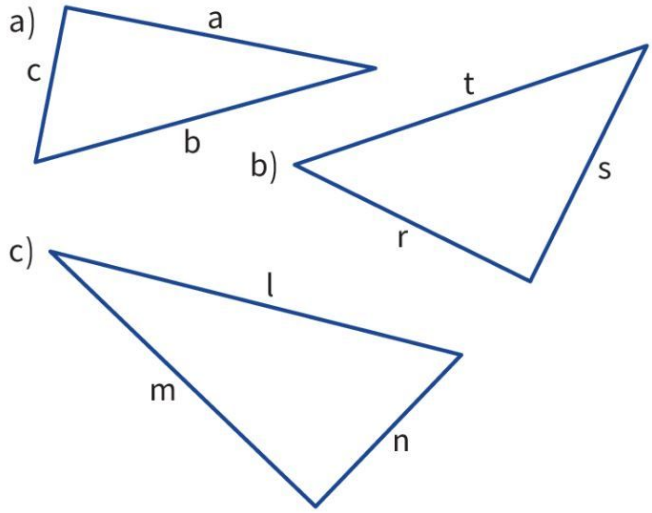

- Zeichne den rechten Winkel ein.
- Färbe die Hypothenuse rot ein.
- Färbe die Katheten blau ein.
- Formuliere für das rechtwinklige Dreieck den Satz des Pythagoras.

a) _____

b) _____

c) _____

② Berechne die fehlende Seitenlänge. / 5

a)

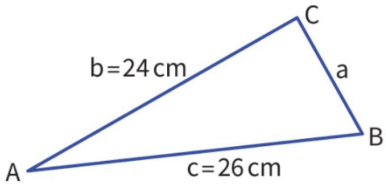

b)

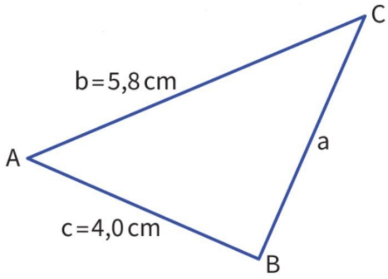

Angaben zu den Urhebern und Lizenzbedingungen der einzelnen Bestandteile dieses Dokuments finden Sie unter
https://www.tutory.de/entdecken/dokument/mathearbeit-satz-des-pythagoras

③

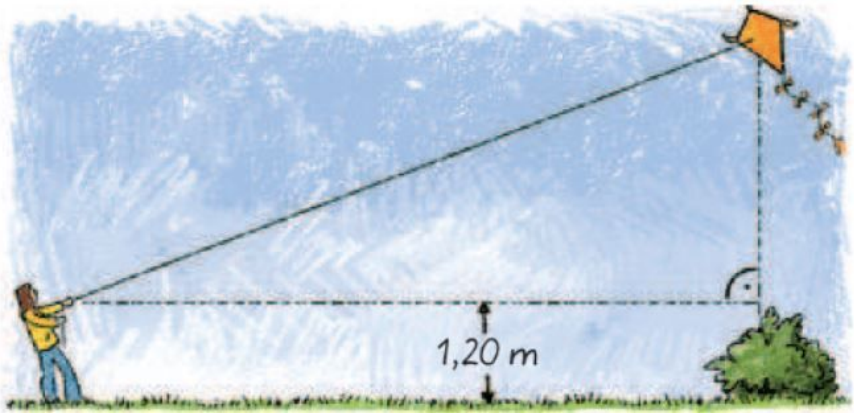

In 50,00m Entfernung zum abgebildeten Busch hält Tina an einer 70,00m langen, straff gespannten Schnur einen Drachen. Wie hoch fliegt der Drachen? / 5

Angaben zu den Urhebern und Lizenzbedingungen der einzelnen Bestandteile dieses Dokuments finden Sie unter
https://www.tutory.de/entdecken/dokument/mathearbeit-satz-des-pythagoras

④

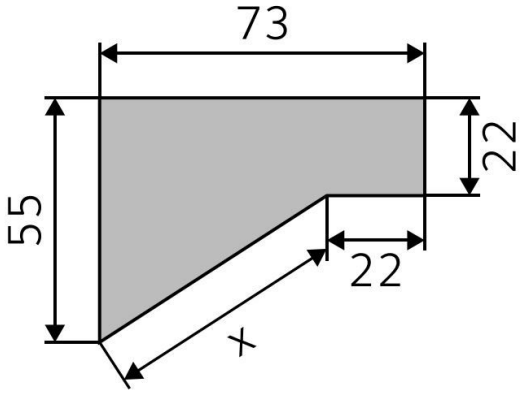

Berechne den Umfang der ebenen Figur. / 5

Angaben zu den Urhebern und Lizenzbedingungen der einzelnen Bestandteile dieses Dokuments finden Sie unter
https://www.tutory.de/entdecken/dokument/mathearbeit-satz-des-pythagoras

⑤

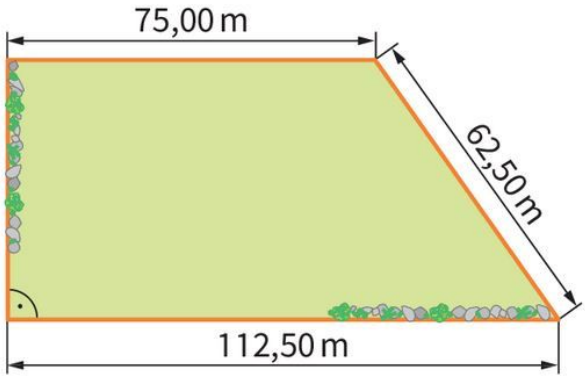

Der abgebildete Garten soll eingezäunt werden. Wie viel m Zaun werden dafür benötigt? / 6

Antwort:

Angaben zu den Urhebern und Lizenzbedingungen der einzelnen Bestandteile dieses Dokuments finden Sie unter
https://www.tutory.de/entdecken/dokument/mathearbeit-satz-des-pythagoras

⑥

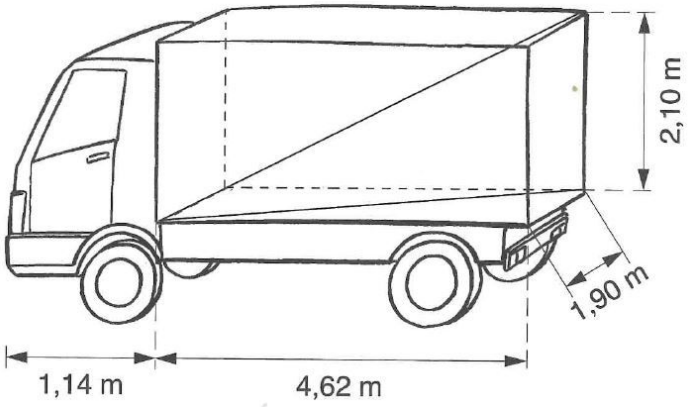

Der LKW soll einen 6m langen Holzpfeiler transportieren. Passt der Holzpfeiler in den Laderaum des LKW? / 7

Antwort:

Angaben zu den Urhebern und Lizenzbedingungen der einzelnen Bestandteile dieses Dokuments finden Sie unter
https://www.tutory.de/entdecken/dokument/mathearbeit-satz-des-pythagoras

Notenspiegel						
Note	1	2	3	4	5	6
Punkte (ab...)	30½	25½	21	16	8	0

Punkte: **/ 32**

Note

Unterschrift Lehrkraft

Unterschrift Erziehungsberechtigte/r

Angaben zu den Urhebern und Lizenzbedingungen der einzelnen Bestandteile dieses Dokuments finden Sie unter
https://www.tutory.de/entdecken/dokument/mathearbeit-satz-des-pythagoras