1 Zeichne das Dreieck mit den angegebenen Werten. Achte auch auf die Planfigur! / 12

- $\alpha = 60°$; $\beta = 45$; $c = 6$ cm
- $b = 6$ cm; $a = 3$ cm; $\gamma = 100°$
- $\beta = 50°$; $a = 6{,}5$ cm; $\gamma = 30°$

Angaben zu den Urhebern und Lizenzbedingungen der einzelnen Bestandteile dieses Dokuments finden Sie unter
https://www.tutory.de/entdecken/dokument/kurztest-sws-wsw

2 Du siehst drei unterschiedliche Dreiecke.
Schreibe jeweils die Dreiecksart nach **Seiten** und nach **Winkeln** auf die gestrichelten Linien.

/ 6

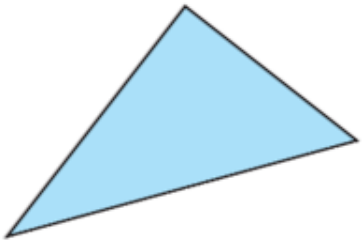

a)

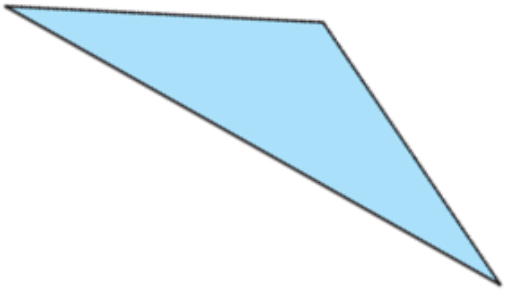

b)

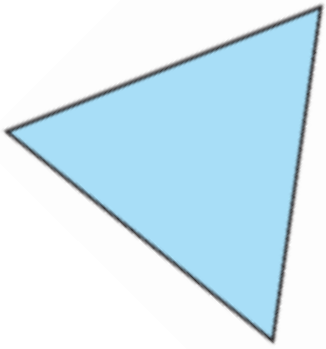

c)

3 Kann ein rechtwinkliges Dreieck auch gleichseitig sein? Begründe!

/ 2

Notenspiegel						
Note	1	2	3	4	5	6
Punkte	18	16	12	8	4	0
Ø						

Note

Punkte: **/ 20**

Unterschrift

Angaben zu den Urhebern und Lizenzbedingungen der einzelnen Bestandteile dieses Dokuments finden Sie unter
https://www.tutory.de/entdecken/dokument/kurztest-sws-wsw