# 2. Klassenarbeit Mathematik

## Funktionen | Zeichnen von Funktionsgraphen

Punkte: **/ 35**

① Vervollständige die folgende Definition einer Funktion! / 3

**Funktion**

Eine _____ heißt **Funktion**, wenn jedem Element der _____ **genau ein** Element der _____ zugeordnet wird.

② Erkläre mit Hilfe einer Zeichnung, was eine Funktion ist. Benenne dabei wichtige Punkte und Gegebenheiten. / 6



Angaben zu den Urhebern und Lizenzbedingungen der einzelnen Bestandteile dieses Dokuments finden Sie unter
https://www.tutory.de/entdecken/dokument/funktionsgraphen-1

③ Zeichne die Geraden in ein Koordinatensystem, / 6

- die durch die Punkte $A(-3|-4)$ und $B(-4|5)$ geht.
- die durch die Punkte $C(2|4)$ und $D(-4|3)$ geht.

④ Lies den Schnittpunkt $S$ der beiden Geraden aus Aufgabe (3) im Graphen ab. Wie lautet der Punkt $S$? / 2

Tipp: Es sind keine glatten Werte!



Angaben zu den Urhebern und Lizenzbedingungen der einzelnen Bestandteile dieses Dokuments finden Sie unter
https://www.tutory.de/entdecken/dokument/funktionsgraphen-1

⑤ Zeichne die folgenden Geraden in ein Koordinatensystem ein: / 6

- $A(2|4)$
  $m = \mathbf{3} = \frac{3}{1}$

- $B(0|0)$
  $m = \frac{2}{5}$



Angaben zu den Urhebern und Lizenzbedingungen der einzelnen Bestandteile dieses Dokuments finden Sie unter
https://www.tutory.de/entdecken/dokument/funktionsgraphen-1

⑥

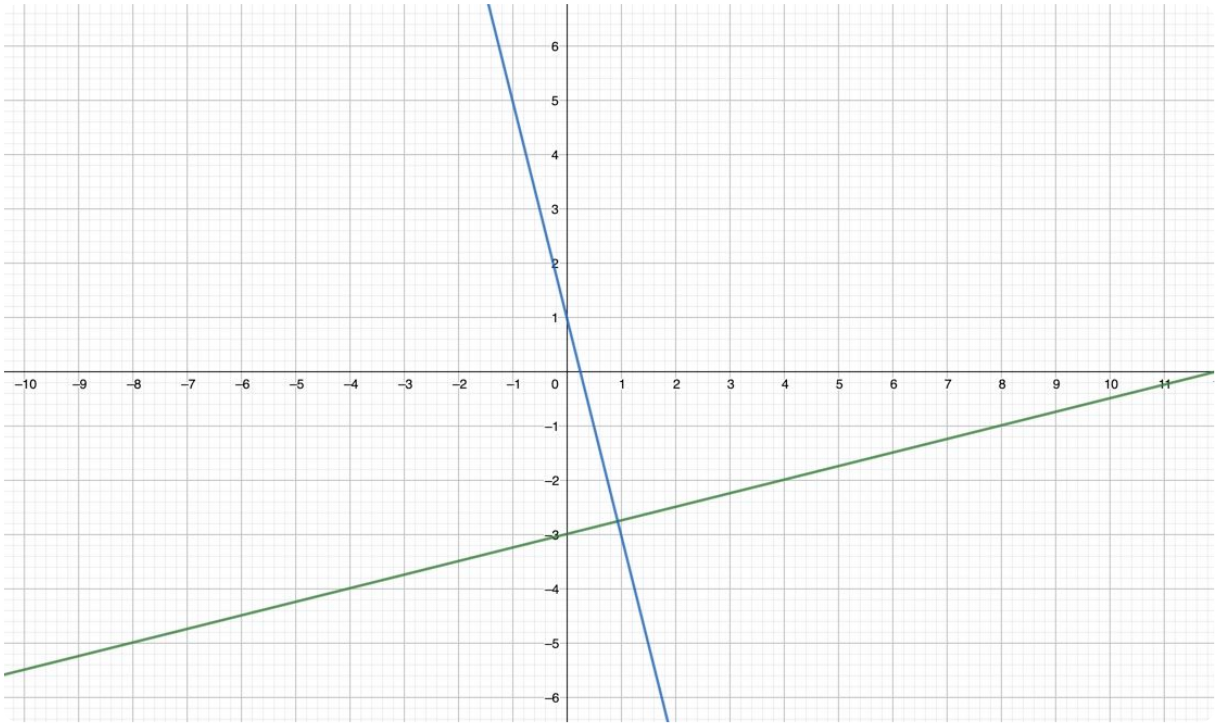

Bestimme die Steigung der beiden dargestellten Geraden! / 6

Angaben zu den Urhebern und Lizenzbedingungen der einzelnen Bestandteile dieses Dokuments finden Sie unter
https://www.tutory.de/entdecken/dokument/funktionsgraphen-1

⑦ Berechne den Schnittpunkt der folgenden beiden Geraden: / 6

- f(x)=2x+2
- g(x)=-x+5



Angaben zu den Urhebern und Lizenzbedingungen der einzelnen Bestandteile dieses Dokuments finden Sie unter
https://www.tutory.de/entdecken/dokument/funktionsgraphen-1

Angaben zu den Urhebern und Lizenzbedingungen der einzelnen Bestandteile dieses Dokuments finden Sie unter
https://www.tutory.de/entdecken/dokument/funktionsgraphen-1