Wand im Jugendzimmer streichen

① Nachfolgend sind mehrere Jugendzimmer abgebildet. Diese sollen nach euren Wünschen neu gestrichen werden. Bestimme jeweils die Größe der Wand in m².

Ein Kästchen ist 5 mm breit.

1 - Wand:

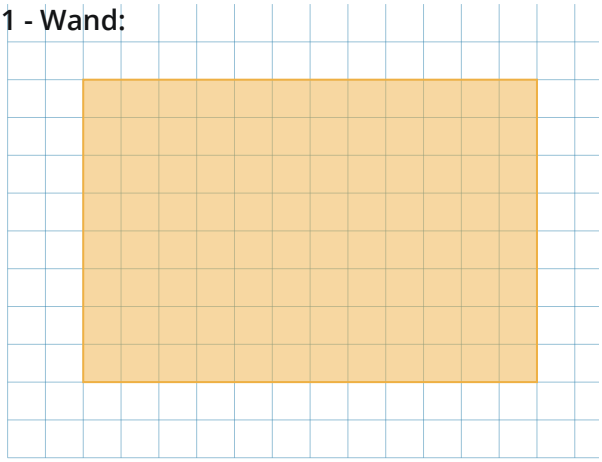

Rechnung:

2 - Wand:

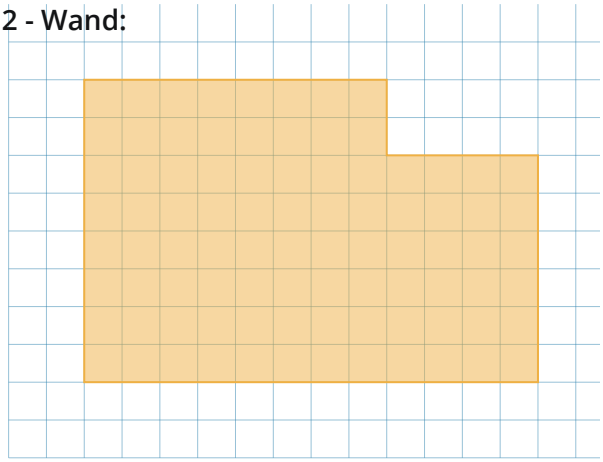

Rechnung:

3 - Wand:

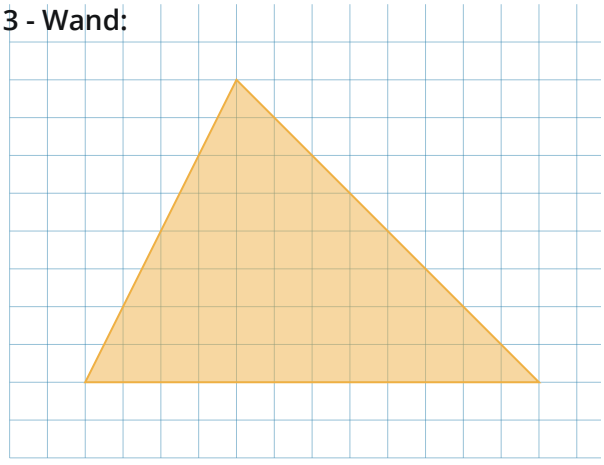

Rechnung:

Angaben zu den Urhebern und Lizenzbedingungen der einzelnen Bestandteile dieses Dokuments finden Sie unter
https://www.tutory.de/entdecken/dokument/einstieg-in-die-flachenberechnung-des-dreiecks

4 - Wand:

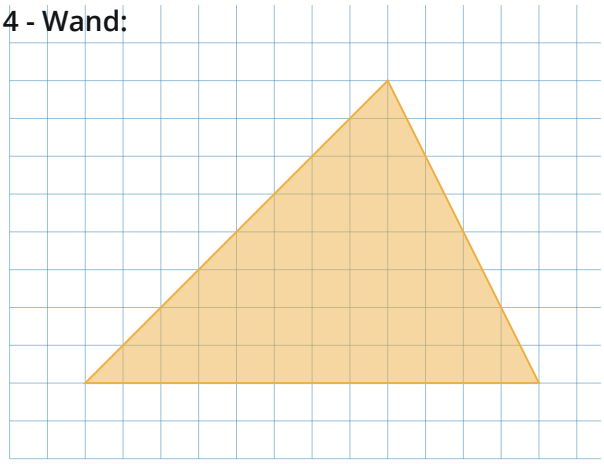

Rechnung:

5 - Wand:

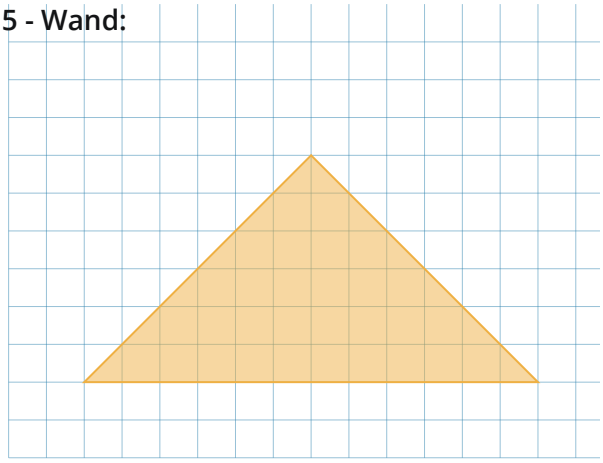

Rechnung:

6 - Wand:

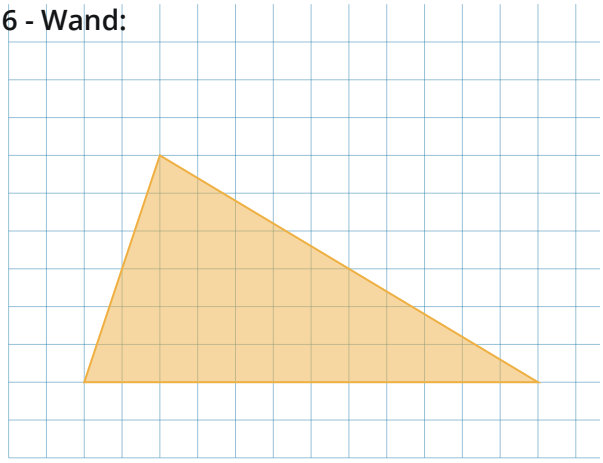

Rechnung:

② Erkläre mit eigenen Worten, wie man die Fläche von einem Dreieck berechnen kann.

Angaben zu den Urhebern und Lizenzbedingungen der einzelnen Bestandteile dieses Dokuments finden Sie unter
https://www.tutory.de/entdecken/dokument/einstieg-in-die-flachenberechnung-des-dreiecks