①

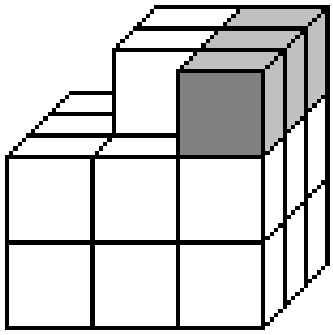

Bestimmen Sie die Anzahl der Würfel. / 2

②

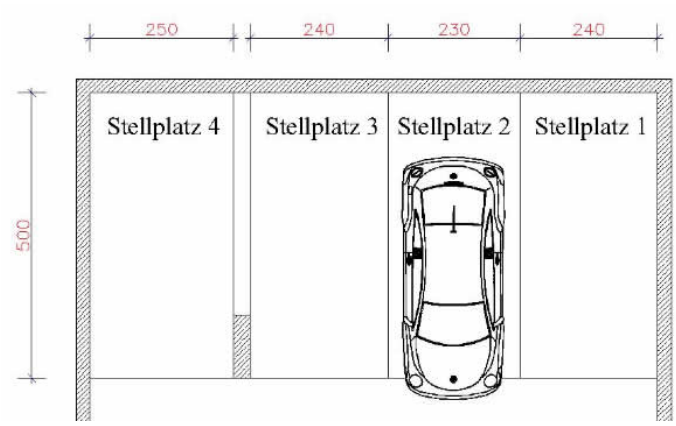

Wie groß ist der PKW-Stellplatz **2** ? / 4

③

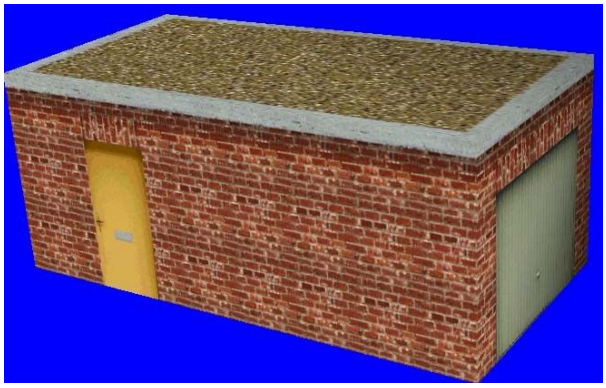

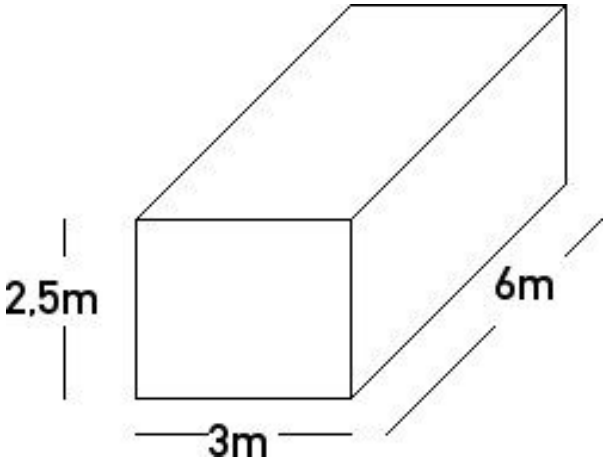

Wie groß ist der Rauminhalt (Volumen) der Garage ? / 6

Angaben zu den Urhebern und Lizenzbedingungen der einzelnen Bestandteile dieses Dokuments finden Sie unter
https://www.tutory.de/entdecken/dokument/eingangstest-fachrechnen-farbe

④ Wandeln Sie in die angegebene Einheit um: / 10

1)	2,50 m	=	cm	6)	4,03 m	=	mm
2)	2300 g	=	kg	7)	7,40 kg	=	g
3)	2 min	=	s	8)	100 min	=	h min
4)	660 s	=	min	9)	4 h 30 min	=	min
5)	198 m	=	dm	10)	2,40 m²	=	cm²

⑤ Clarissas Schwester ist 2 Jahre jünger als sie selbst. Addiert man ihr Alter, sind die Geschwister gemeinsam 30 Jahre alt. Wie alt sind Clarissa und ihre Schwester? / 2

⑥ 3 Pinsel kosten 1,89 €. Wie viel kosten 12 Pinsel? / 2
(Runden sie auf zwei Stellen nach dem Komma)

⑦ Johann verdient monatlich 1602,00 € und gibt davon 300 € für Miete aus. / 2
Wie viel Prozent sind das?
(Runden sie auf zwei Stellen nach dem Komma)

Angaben zu den Urhebern und Lizenzbedingungen der einzelnen Bestandteile dieses Dokuments finden Sie unter
https://www.tutory.de/entdecken/dokument/eingangstest-fachrechnen-farbe

⑧ In einem großen Betrieb arbeiten 202 Personen. 46 Prozent sich Fachkräfte aus der Chemie. Wie viele Personen sind das? / 2
(Runden sie auf volle Zahlen)

⑨ Beim Räumungsverkauf im Großhandel für Malerbedarf gibt es auf alle Produkte 31 Prozent. Die Großlieferung für das Malerunternehmen kostet 1167,00 Euro. Wie viel hätte die Lieferung außerhalb des Räumungsverkaufs gekostet? / 2
(Runden sie auf zwei Stellen nach dem Komma)

⑩ Um das 400 Seiten umfassende Handbuch auszudrucken, braucht der Drucker 13 Minuten. Wie lang braucht der Druck, wenn das Handbuch 600 Seiten umfassen würde und wie viele Seiten könnte das Gerät in einer Viertelstunde drucken? / 4
(Runden sie auf volle Zahlen)

Angaben zu den Urhebern und Lizenzbedingungen der einzelnen Bestandteile dieses Dokuments finden Sie unter
https://www.tutory.de/entdecken/dokument/eingangstest-fachrechnen-farbe

(11) Ein Großprojekt erfordert den Einsatz von 45 Arbeitskräften, die in 12 Stunden zum Ziel kommen. Gut, dass sich der Auftraggeber es sich noch einmal anders überlegt hat und die Forderung zurückgenommen hat, dass die Arbeit nach 17 Stunden fertig sein muss. Wie viele Arbeitskräfte wären dann wohl nötig gewesen?
(Runden Sie auf zwei Stellen nach dem Komma) / 4

Punkte: **/ 40**

Angaben zu den Urhebern und Lizenzbedingungen der einzelnen Bestandteile dieses Dokuments finden Sie unter
https://www.tutory.de/entdecken/dokument/eingangstest-fachrechnen-farbe