Trigonometrische Funktionen

①

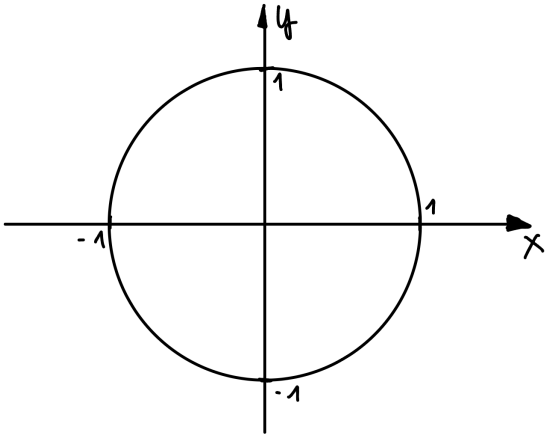

Die rechte Abbildung zeigt einen Einheitskreis. **Markiere** an diesem jeweils das Bogenmaß und das Gradmaß. **Erläutere** anhand dessen die beiden Begriffe. / 4

② **Gib** den jeweiligen Wert für die Funktion am Einheitskreis **an**. / 4

a) cos(90°) =
b) sin(0°) =
c) cos(360°) =
d) sin(180°) =

③ **Gib** im Bogenmaß **an**. **Gib** zusätzlich eine mögliche Formel zur Berechnung **an**. / 5

a) 270° =
b) 90° =
c) 0° =
d) 30° =

Angaben zu den Urhebern und Lizenzbedingungen der einzelnen Bestandteile dieses Dokuments finden Sie unter
https://www.tutory.de/entdecken/dokument/a0-klausur-3

④

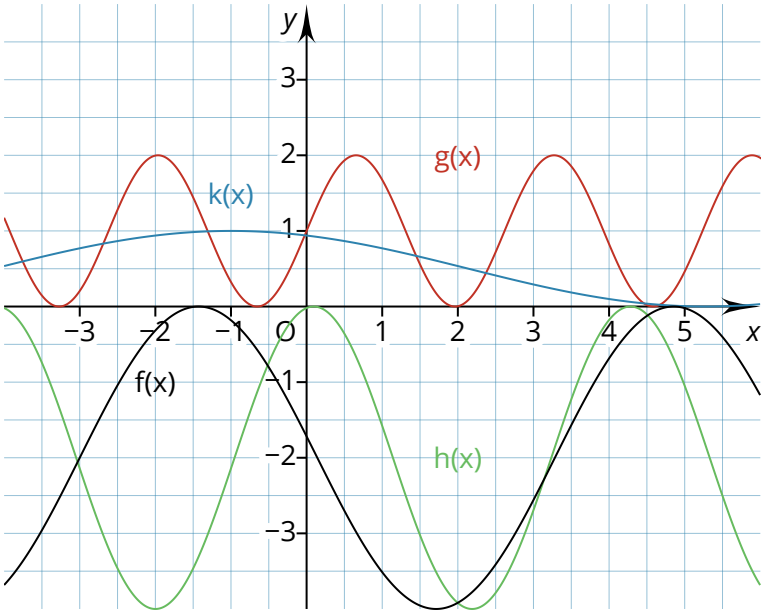

Ordne den Graphen die passende Funktionsgleichung **zu**. Beachte, dass es drei Funktionsgleichung zu viel gibt. / 4

a) $f_1(x) = 2sin(x+3) - 2$

b) $f_2(x) = cos(2x+\pi) + 1$

c) $f_3(x) = -2cos(1{,}5x+3) - 2$

d) $f_4(x) = 0{,}5cos(0{,}5x+0{,}5) + 0{,}5$

e) $f_5(x) = sin(2{,}4x) + 1$

f) $f_6(x) = -2sin(1{,}5x+3) + 1$

g) $f_7(x) = -cos(-2x+3) - 2$

Angaben zu den Urhebern und Lizenzbedingungen der einzelnen Bestandteile dieses Dokuments finden Sie unter
https://www.tutory.de/entdecken/dokument/a0-klausur-3

⑤

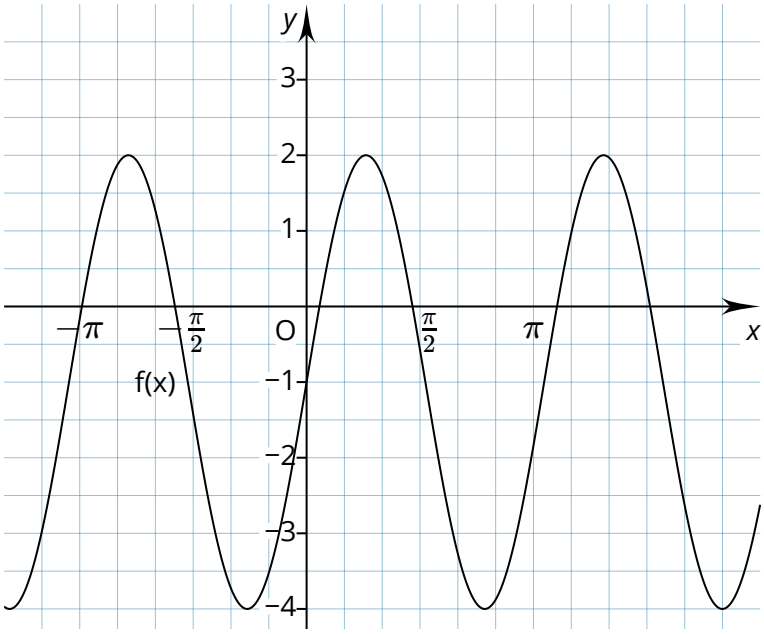

Gib zu dem abgebildeten Graphen die passende Funktionsgleichung **an**. **Beschreibe** den Einfluss der Parameter auf den Graphen. / 6

Punkte: **/ 23**

Angaben zu den Urhebern und Lizenzbedingungen der einzelnen Bestandteile dieses Dokuments finden Sie unter
https://www.tutory.de/entdecken/dokument/a0-klausur-3